UNIVERSIDAD DEL BIO-BIO

Física III (sección 3) (230006-230010) Ondas, Óptica y Física Moderna

Profesor: M. Antonella Cid
Departamento de Física, Facultad de Ciencias
Universidad del Bío-Bío

Carreras: Ingeniería Civil Civil, Ingeniería Civil Mecánica, Ingeniería Civil Industrial

Reflexión total interna

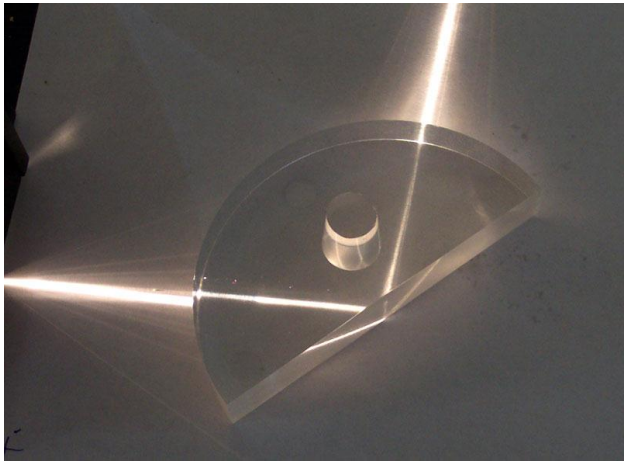

Este fenómeno se presenta sólo cuando un rayo de luz atraviesa desde un medio 1 a un medio 2 donde $n_1 > n_2$

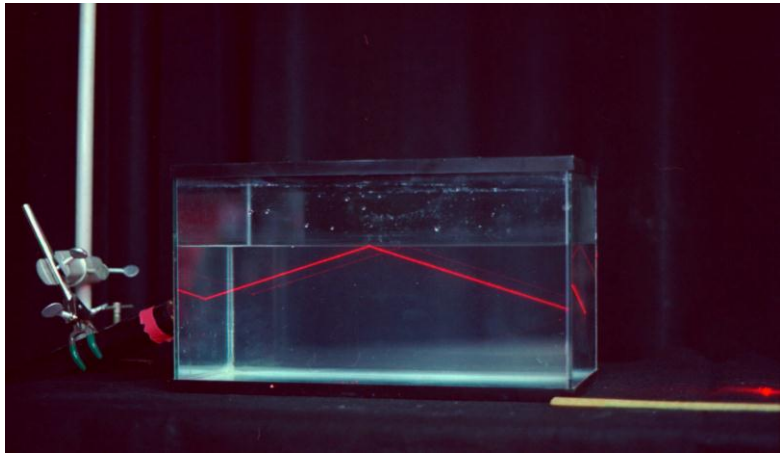

El rayo de luz se refracta de tal modo que no es capaz de atravesar la interface entre ambos medios reflejándose completamente.

Este fenómeno se presenta para ángulos de incidencia mayores que un cierto valor crítico.

Reflexión total interna

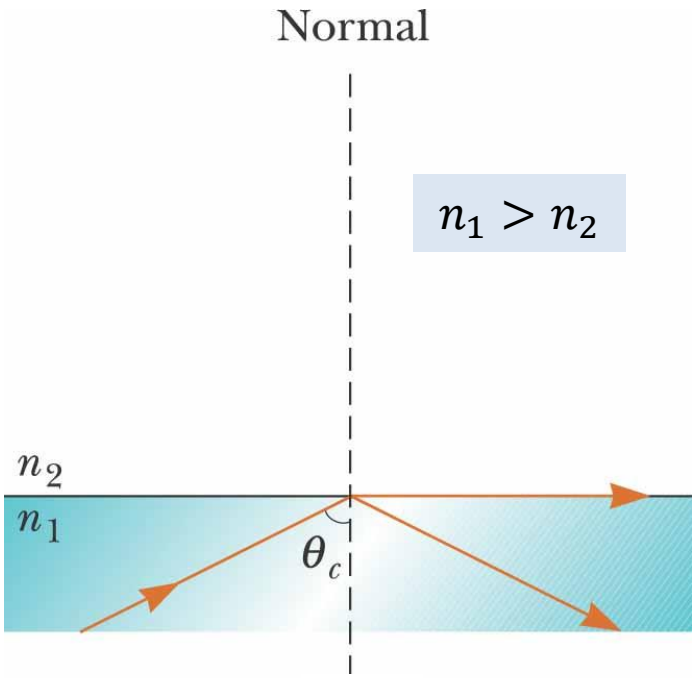

$$n_1 \sin\theta_i = n_2 \sin\theta_t$$

$$\frac{n_1}{n_2} = \frac{\sin\theta_t}{\sin\theta_i} > 1$$

Dado que el seno es una función creciente:

$$\theta_i < \theta_t \leq 90°$$

$$\boxed{\theta_t = 90° \implies \theta_i = \theta_c}$$

En el caso:

$n_2 > n_1$, $\theta_i > \theta_t$

no se presenta el fenómeno

Ejemplo: espejismos

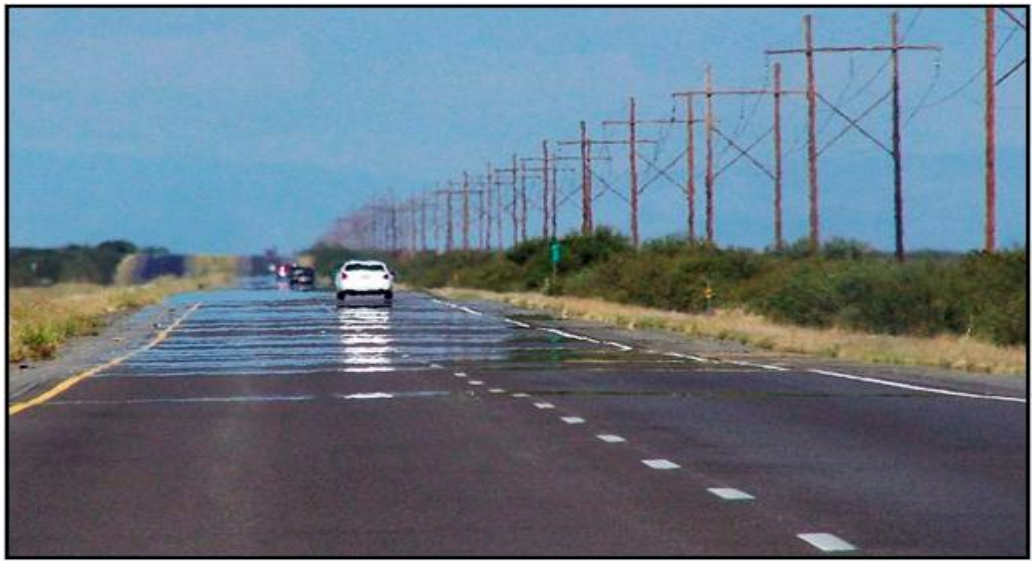

Considere un espejismo común formado por el aire caliente sobre una carretera. El conductor de un camión cuyos ojos están a 2 [m] del pavimento, donde n=1.0003 mira hacia delante y percibe la ilusión de un charco de agua adelante en el camino, donde su línea de vista forma un ángulo de 1.2° bajo la horizontal. Encuentre el índice de refracción del aire que está apenas encima de la superficie del camino

Ejemplo: fibra óptica

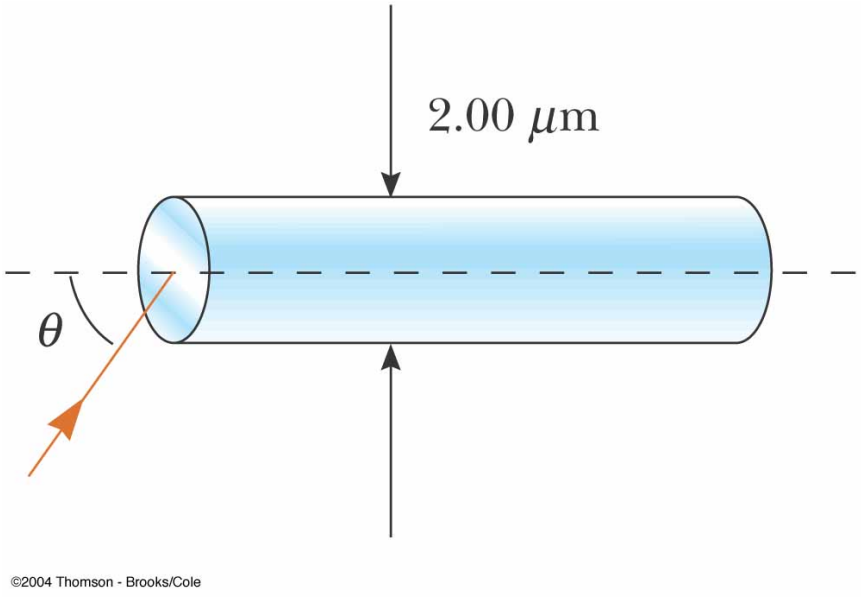

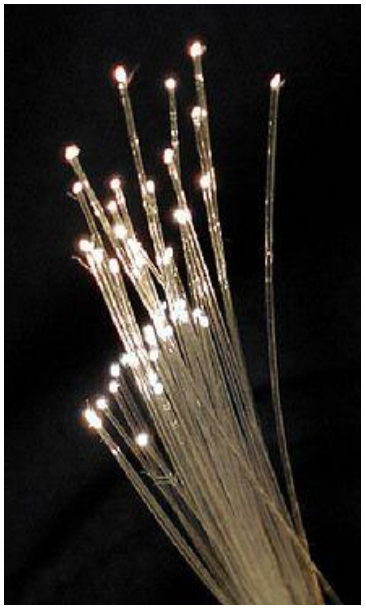

Determine el ángulo máximo θ en el que rayos de luz que inciden sobre el extremo del tubo de la figura están sujetos a reflexión total interna a lo largo de las paredes del tubo. Suponga que el tubo tiene un índice de refracción de 1.36 y el medio exterior es aire

Lentes

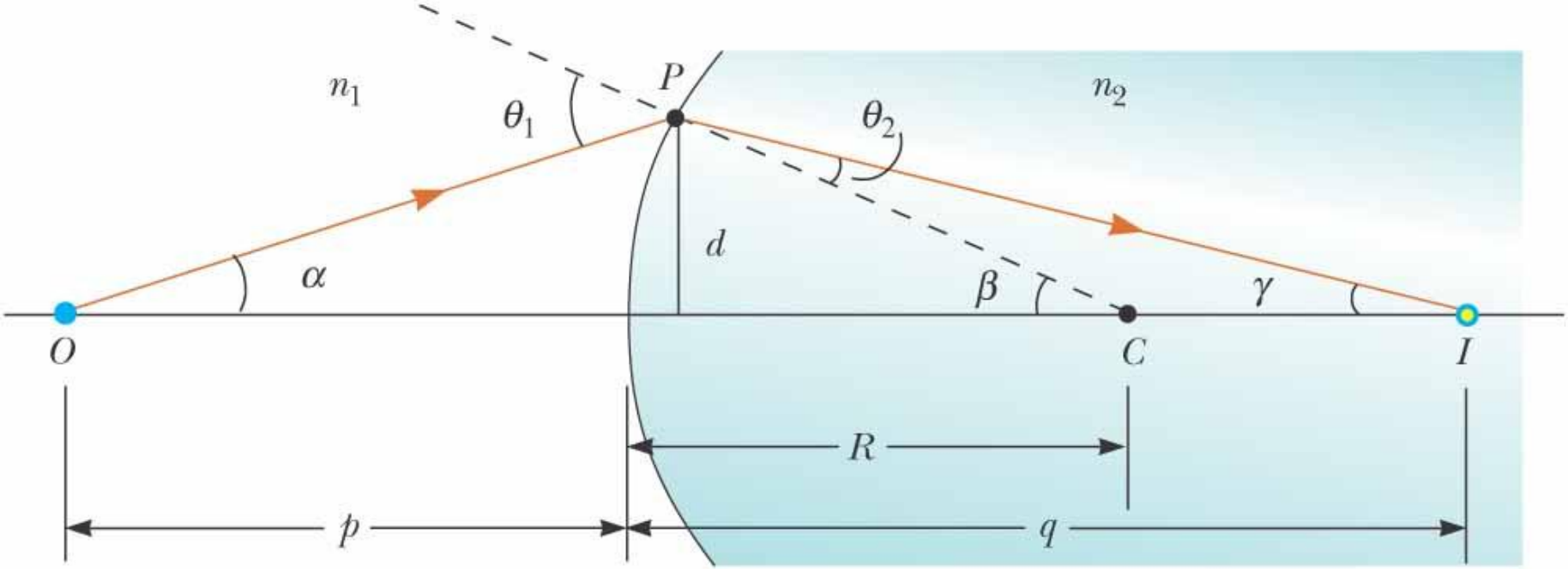

©2004 Thomson - Brooks/Cole

Lentes delgadas

Imagen virtual

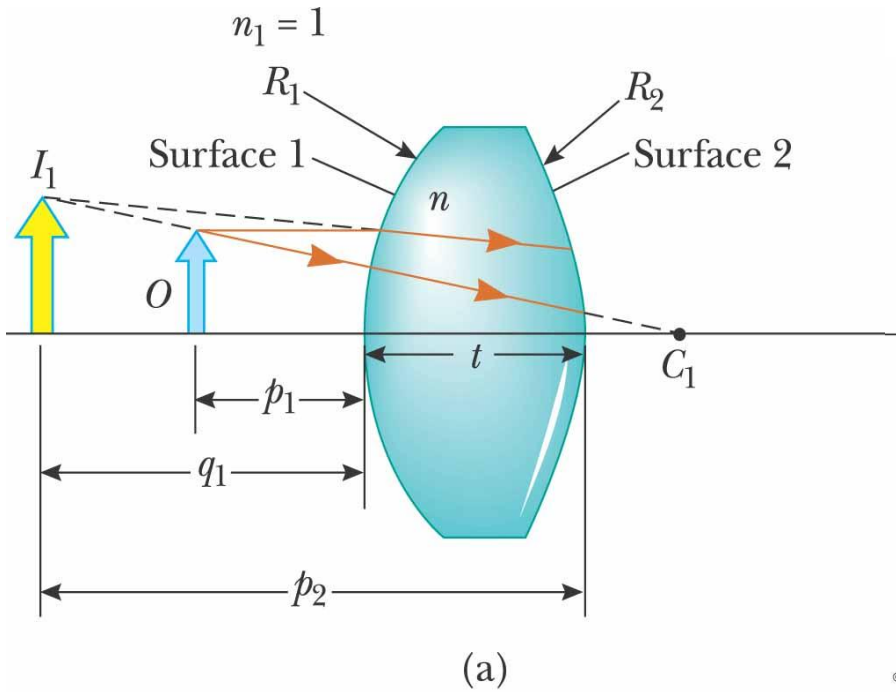

Imagen real

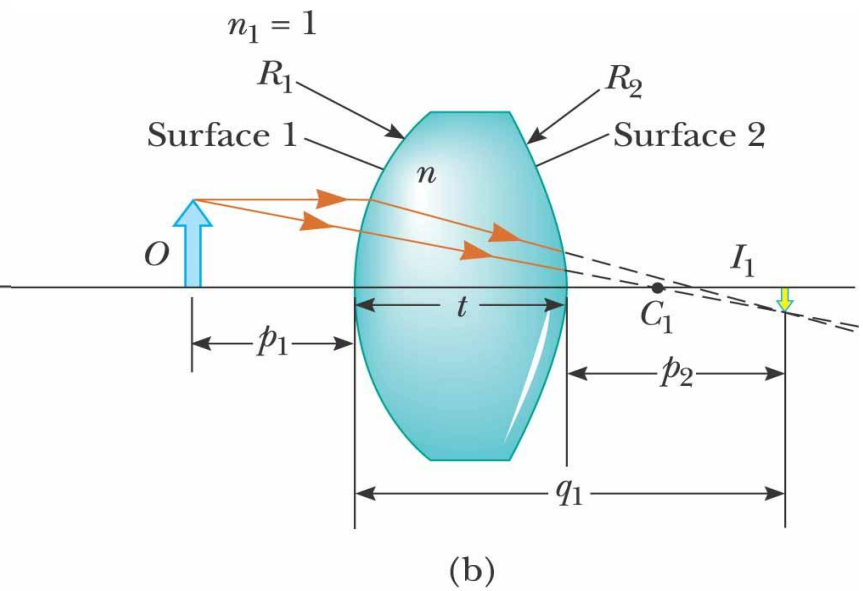

©2004 Thomson - Brooks/Cole

©2004 Thomson - Brooks/Cole

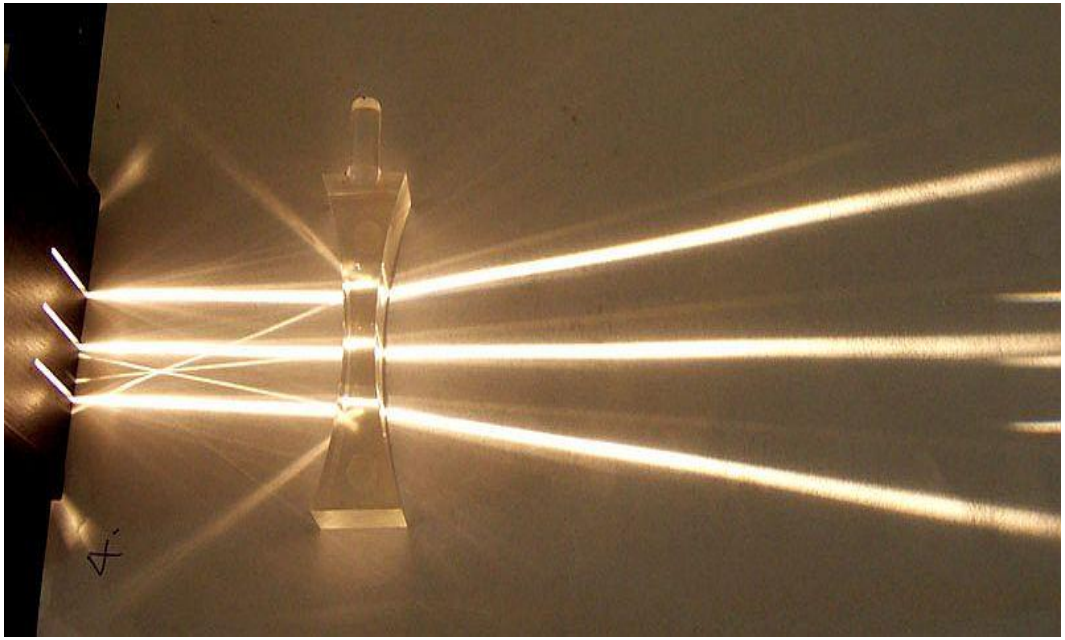

La imagen producida por la primera superficie es el objeto para la segunda superficie

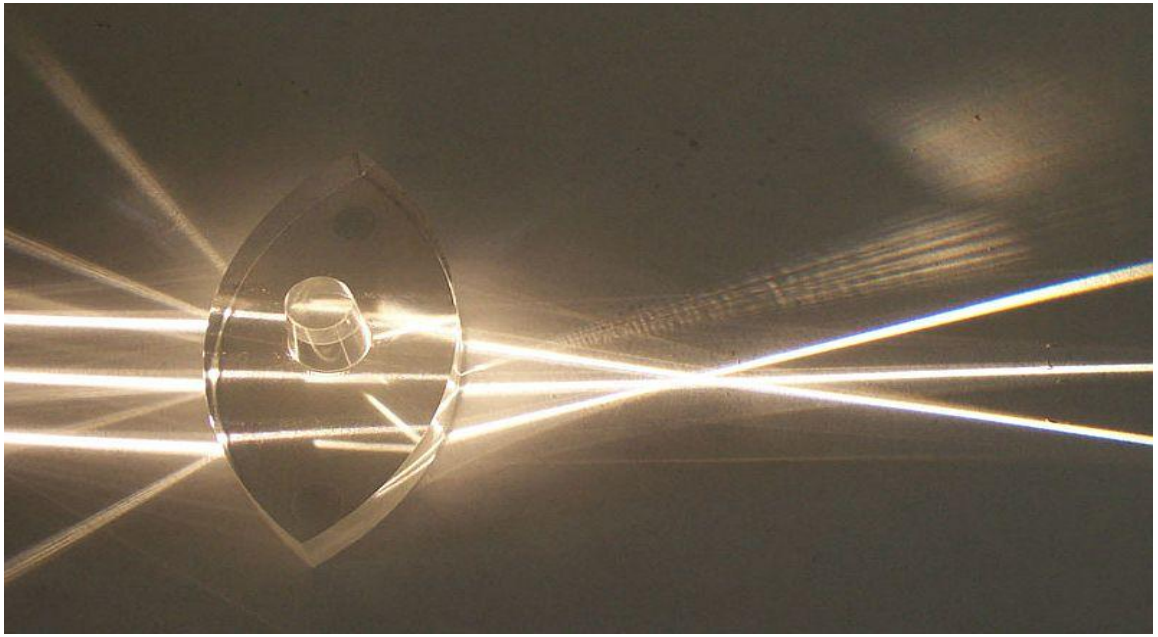

Lente divergente
o bicóncava

Lente convergente
o biconvexa

Imágenes formadas por lentes

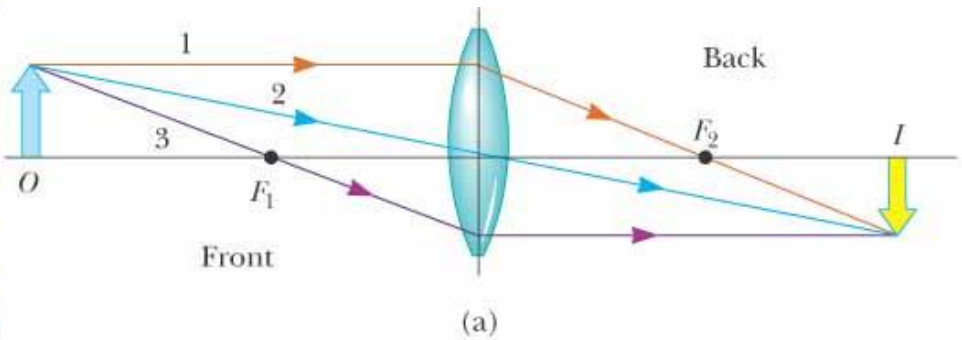

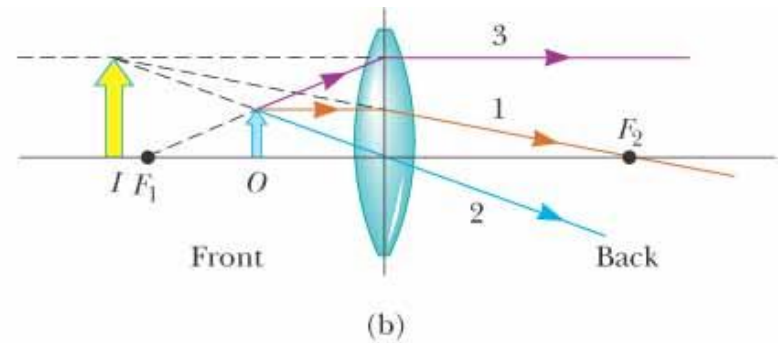

$$\frac{1}{p}+\frac{1}{q}=\frac{1}{f}$$

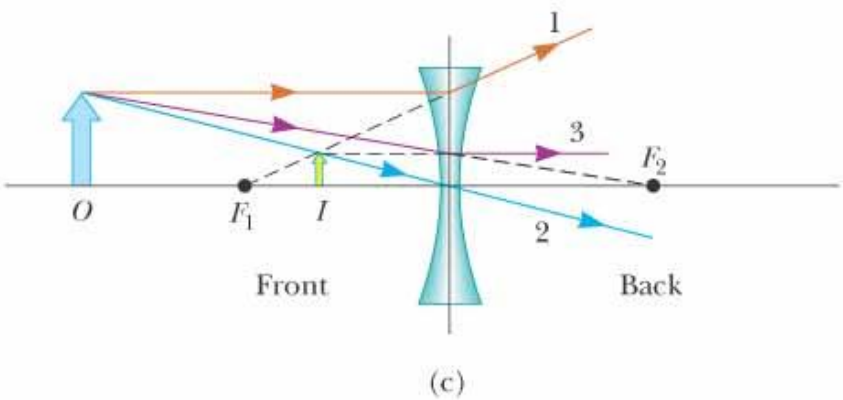

©2004 Thomson - Brooks/Cole